Tornet

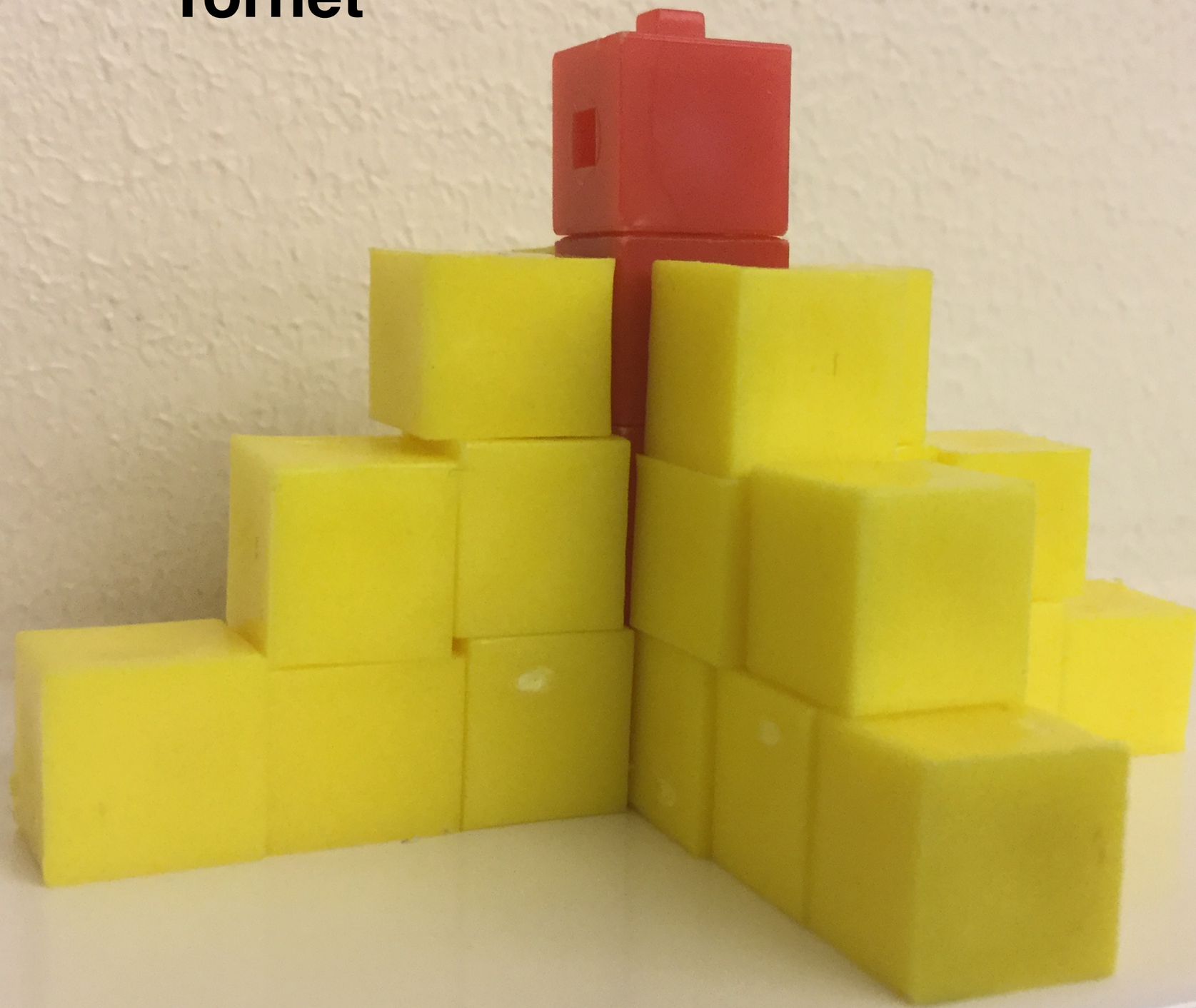

Hur många kuber innehåller tornet på bilden?

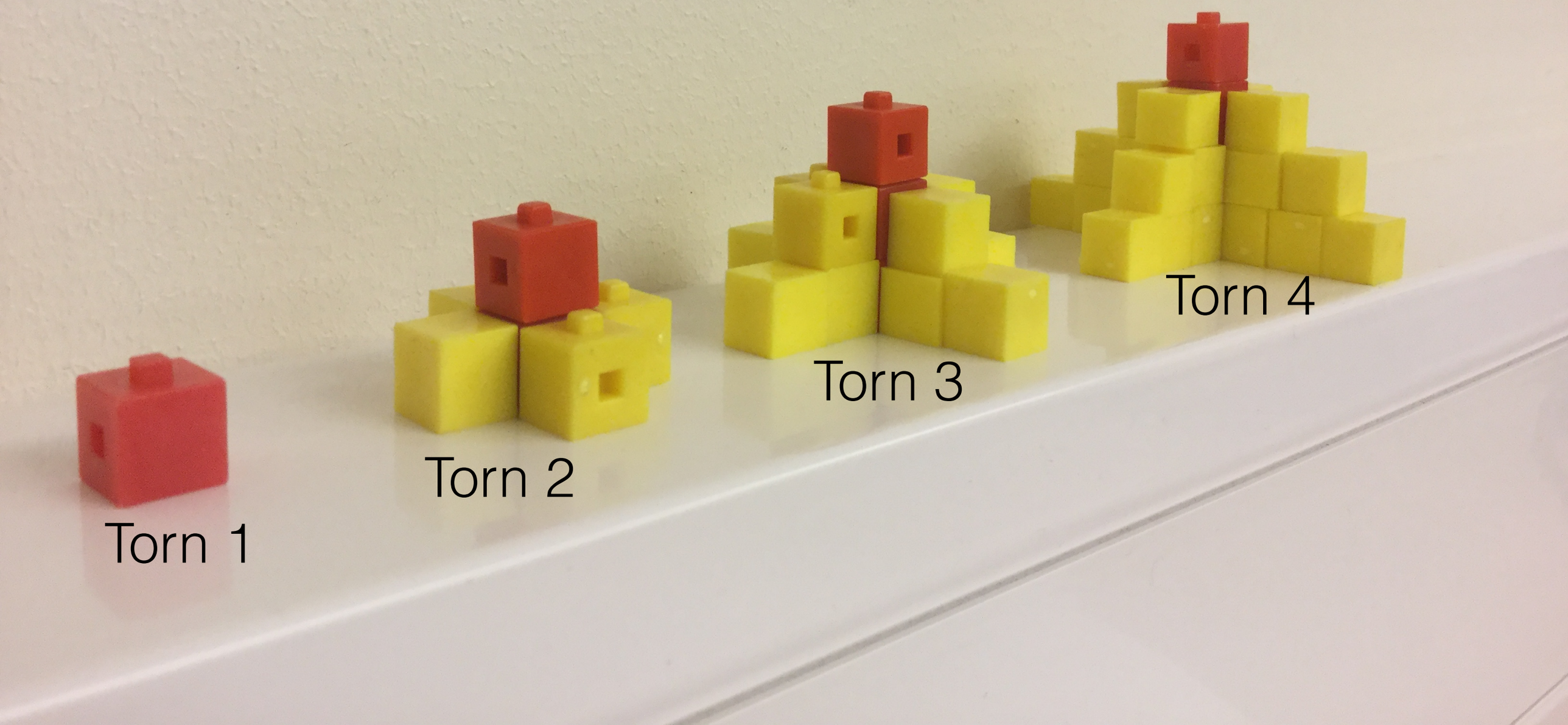

Tornen bildar ett mönster. Rita en tabell där du visar hur många kuber varje torn innehåller.

Går ökningen av kuber att beskriva i ord?

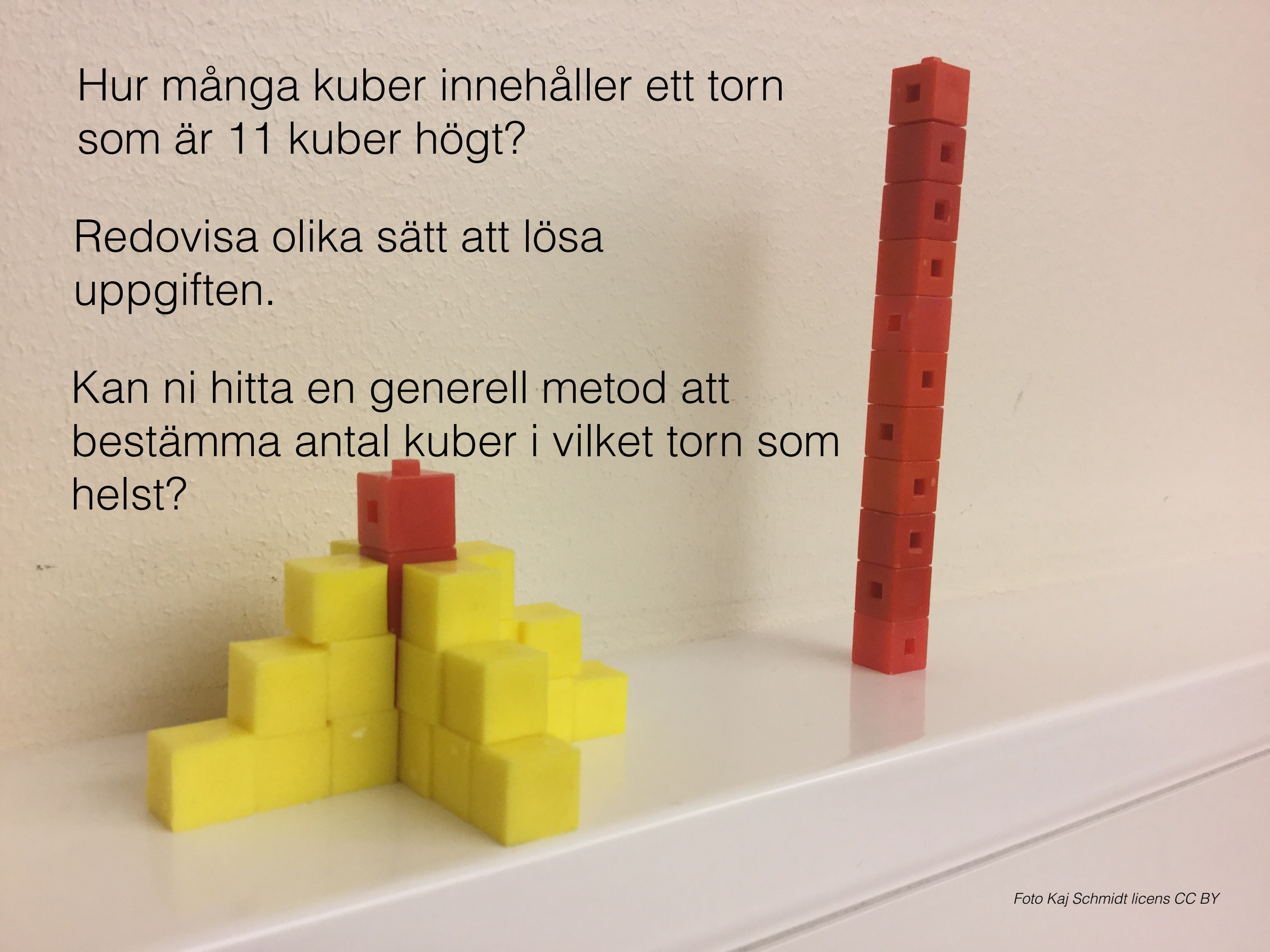

Hur många kuber innehåller ett torn som är 11 kuber högt?

Redovisa olika sätt att lösa uppgiften.

Kan ni hitta en generell metod att bestämma antal kuber i vilket torn som helst?

Foto Kaj Schmidt licens CC BY